VM Problemschach 4/4 21.05.2024 Lösungszeit: 90 Minuten. Name:

Aufgabe 1

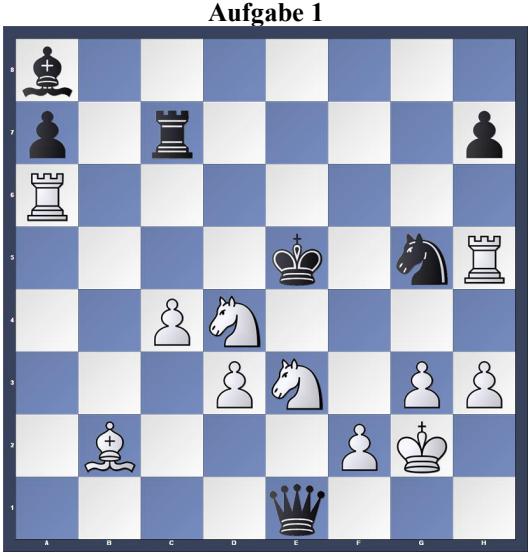

Weiß am Zug. Matt in 1

Aufgabe 2

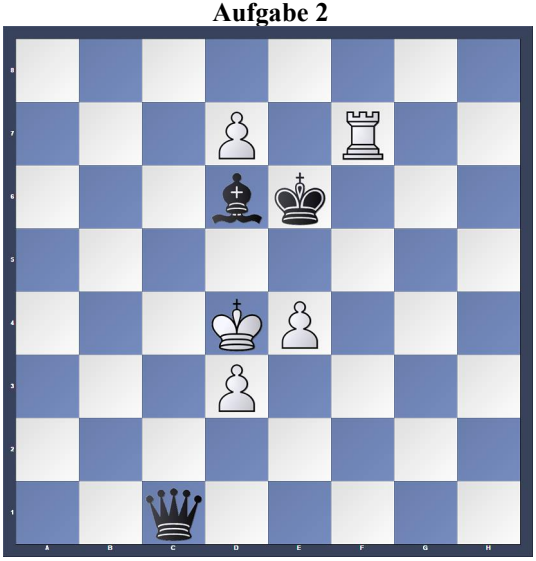

Matt in 1 für W <u>und</u> S (2 Punkte)

Aufgabe 3

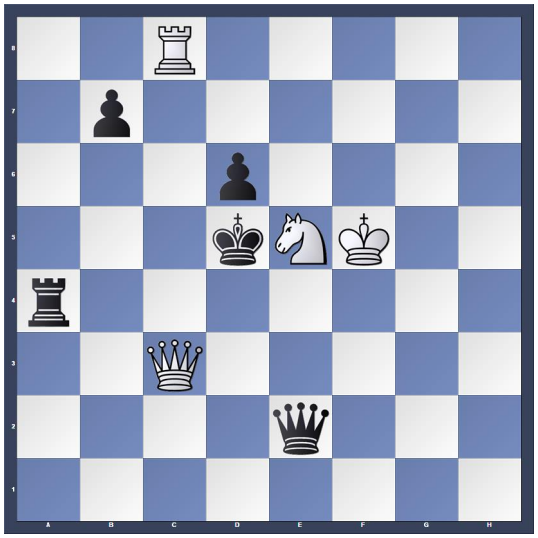

Weiß am Zug. Matt in 2 (3 Punkte)

Aufgabe 4

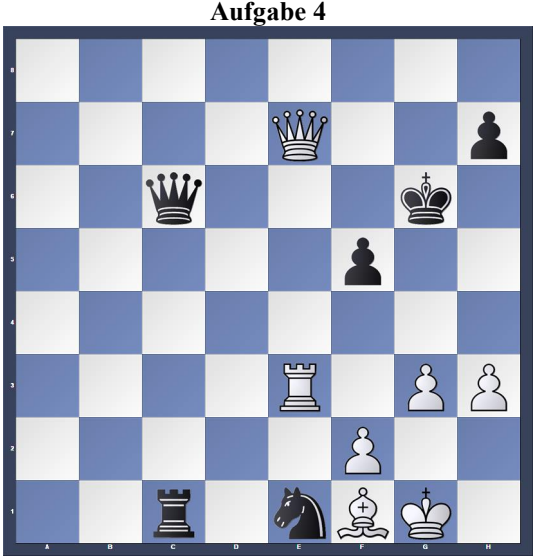

Schwarz am Zug. Matt in 2 (3 Punkte)

Aufgabe 5

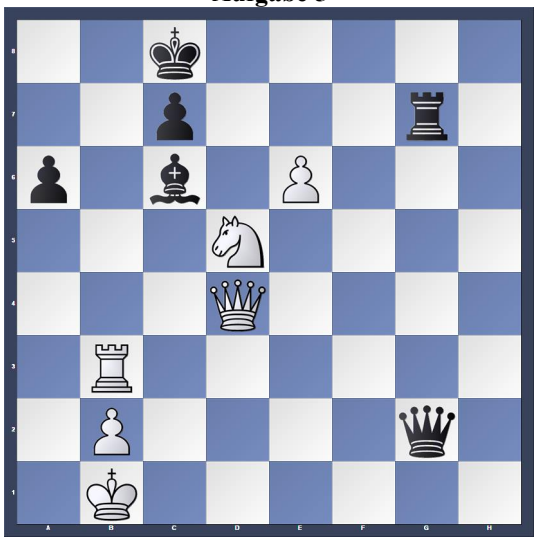

Suche den <u>besten</u> Zug für Weiß (4 Punkte)

Aufgabe 6

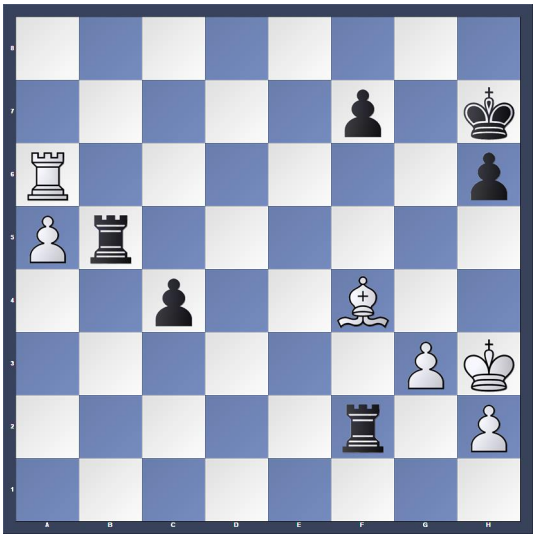

Suche den <u>besten</u> Zug für Schwarz (4 Punkte)

Name:

Aufgabe 7

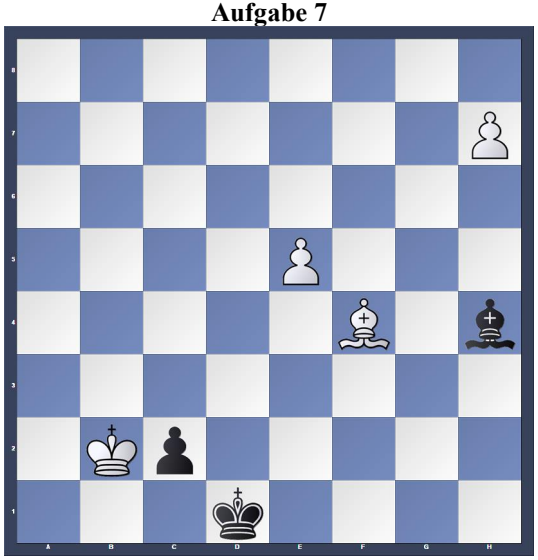

Schwarz am Zug hält remis (6 Punkte)

Aufgabe 8

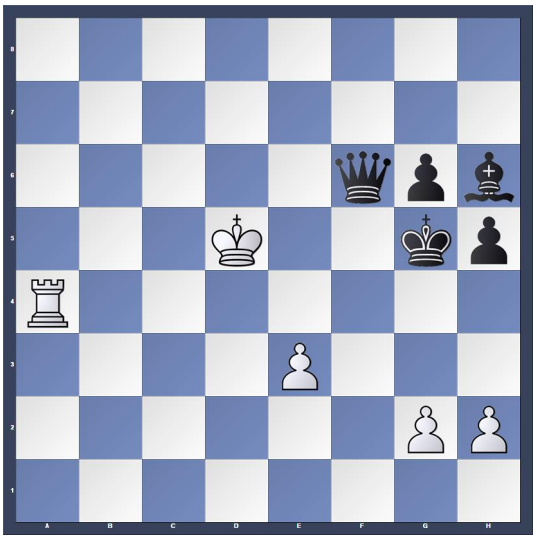

Weiß am Zug gewinnt. (5 Punkte)

Aufgabe 9

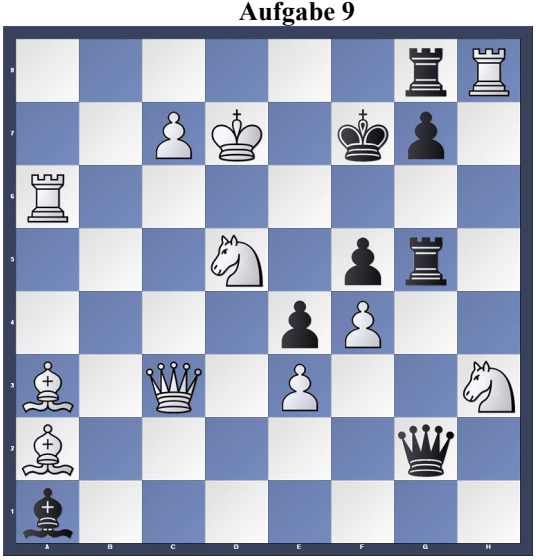

Weiß am Zug. Matt in 2 (10 Punkte)

Aufgabe 10

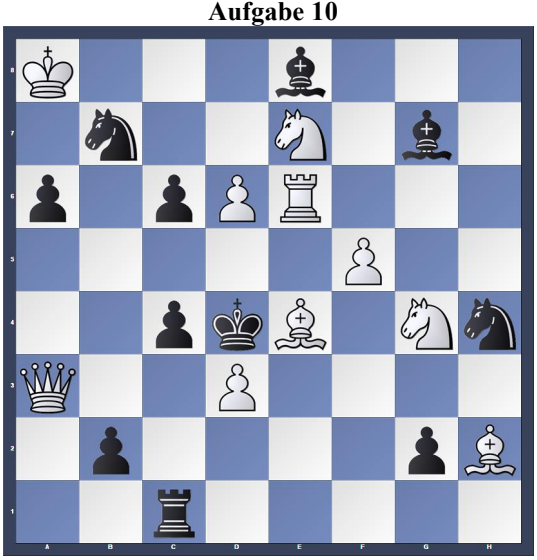

Weiß am Zug. Matt in 3 (12 Punkte)