VM Problemschach 2/5 10.12.2019 Lösungszeit: 90 Minuten. Name:

Aufgabe 1

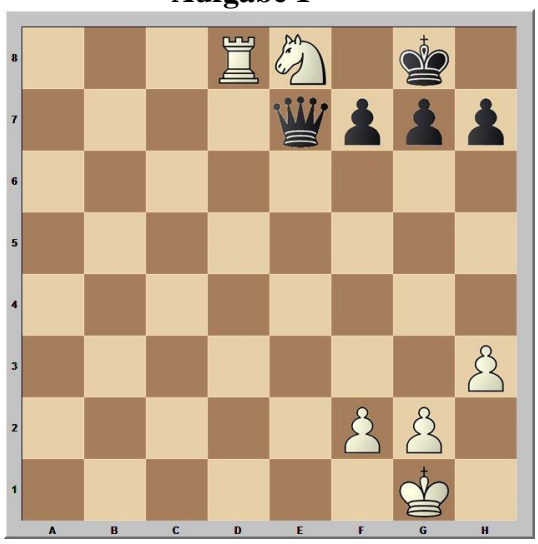

Weiß am Zug. Matt in 1 (1 Punkt)

Aufgabe 2

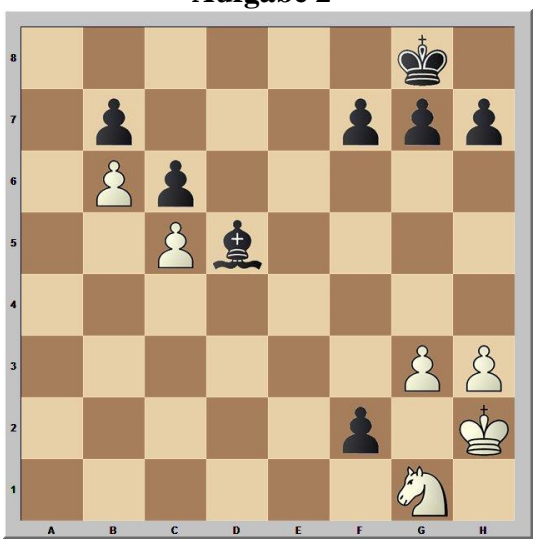

Schwarz am Zug. Matt in 1 (1 Punkt)

Aufgabe 3

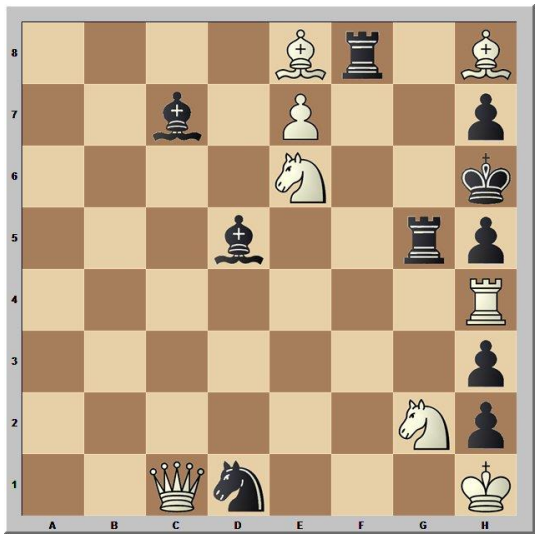

Suche alle Matt in 1 für W und S (? Punkte)

Aufgabe 4

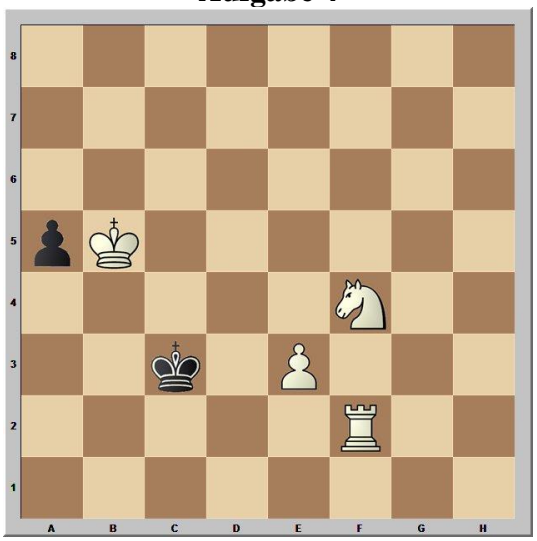

Weiß am Zug. Matt in 2 (3 Punkte)

Aufgabe 5

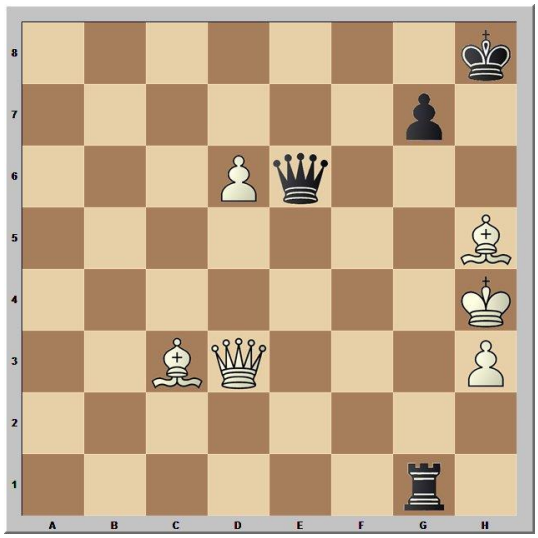

Schwarz am Zug. Matt in 2 (3 Punkte)

Aufgabe 6

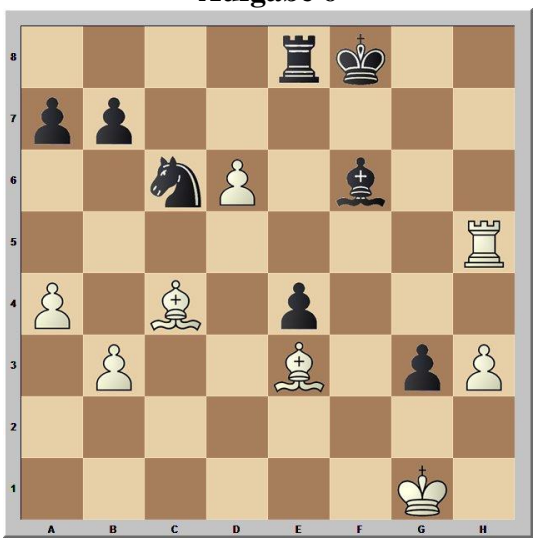

Weiß am Zug. Matt in 2 (3 Punkte)

Name:

Aufgabe 7

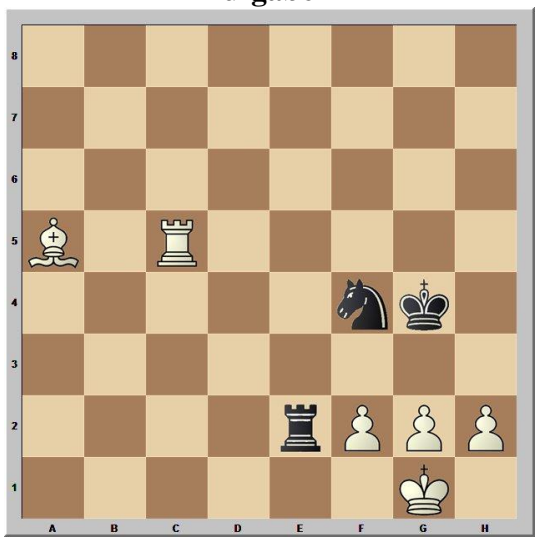

Schwarz am Zug hält Remis (4 Punkte)

Aufgabe 8

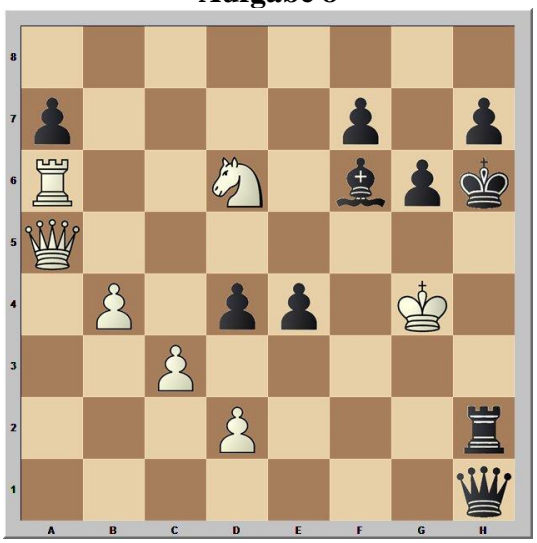

Weiß am Zug gewinnt (8 Punkte)

Aufgabe 9

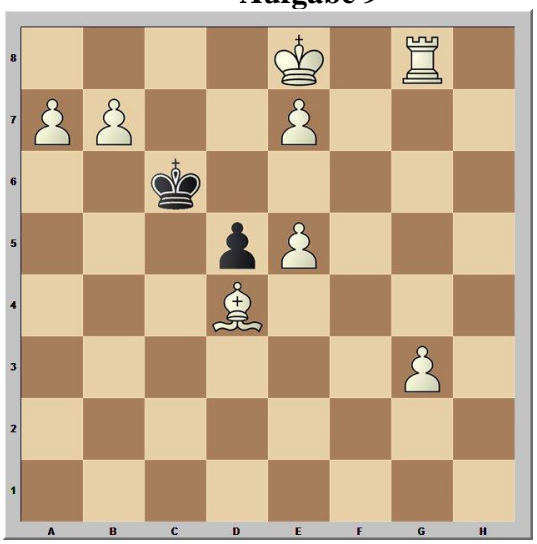

Weiß am Zug. Matt in 3 (5 Punkte)

Aufgabe 10

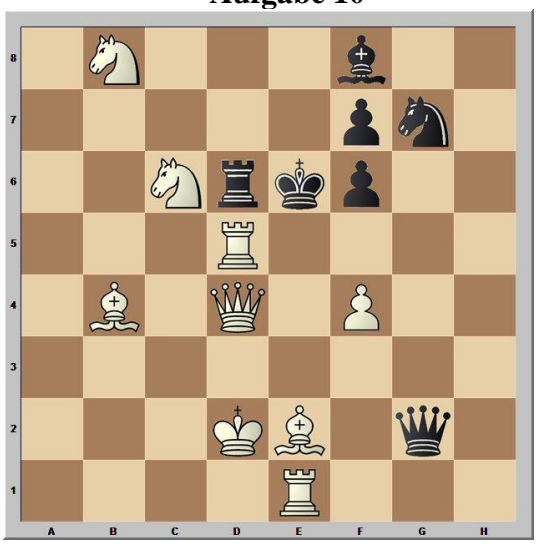

Weiß am Zug. Matt in 2 (13 Punkte)