VM Problemschach II 16.01.2018 Lösungszeit: 90 Minuten. Name:

Aufgabe 1

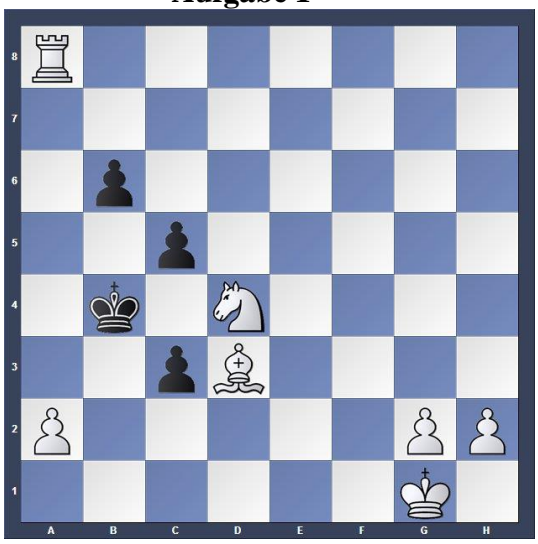

Weiß am Zug. Matt in 1 (? Punkte)

Aufgabe 2

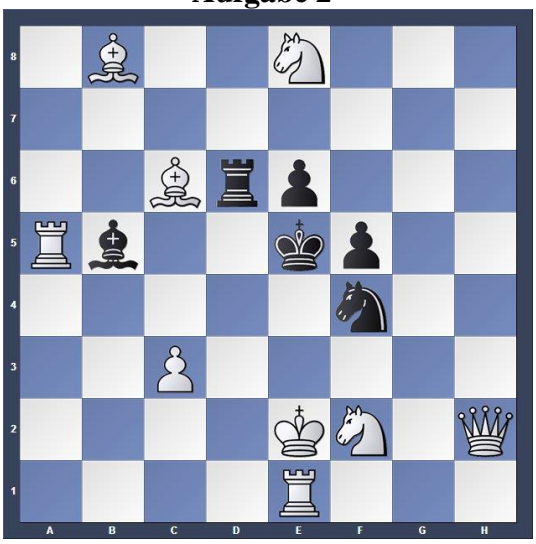

Weiß am Zug. Matt in 1 (? Punkte)

Aufgabe 3

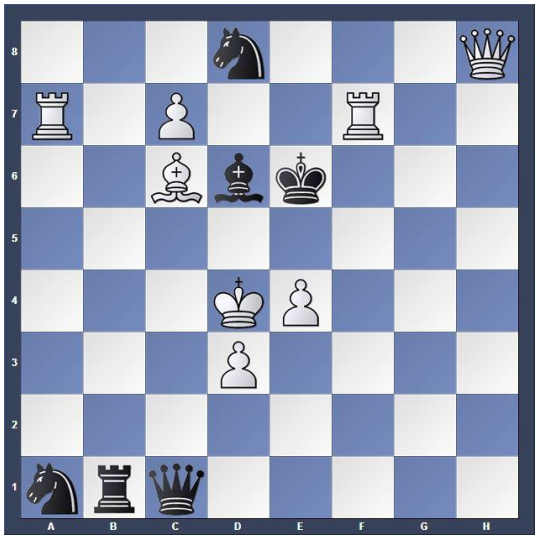

Matt in 1 für Weiß <u>und</u> Schwarz (?Punkte)

Aufgabe 4

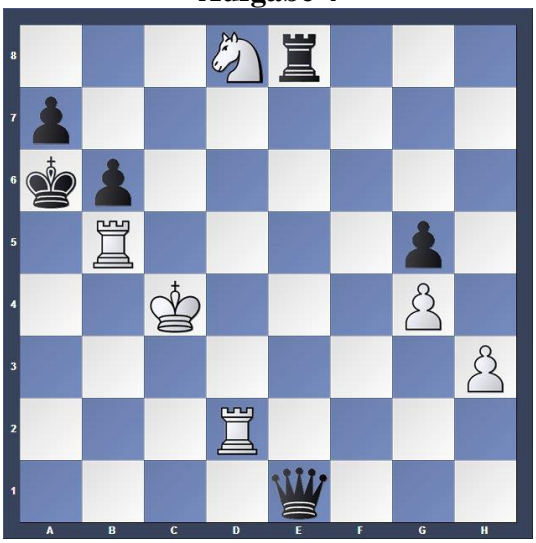

Weiß am Zug. Matt in 2 (4 Punkte)

Aufgabe 5

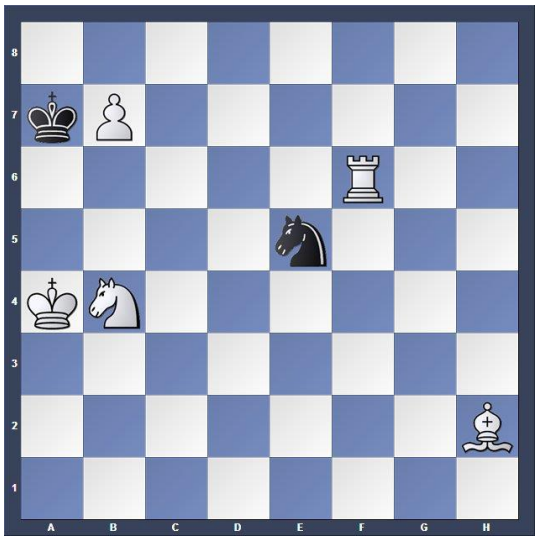

Weiß am Zug. Matt in 2 (5 Punkte)

Aufgabe 6

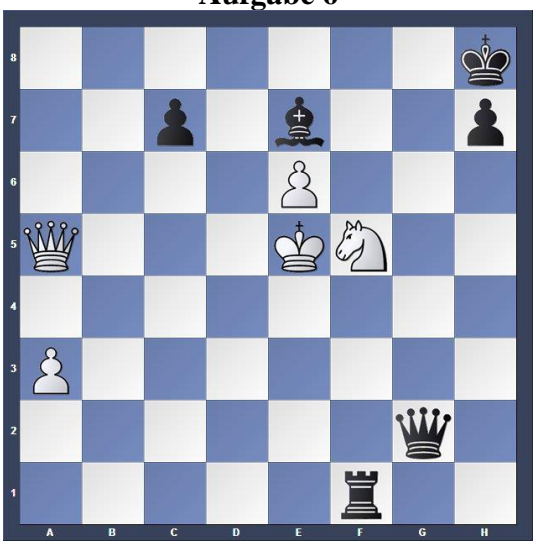

Schwarz am Zug. Matt in 2 (3 Punkte)

Name:

Aufgabe 7

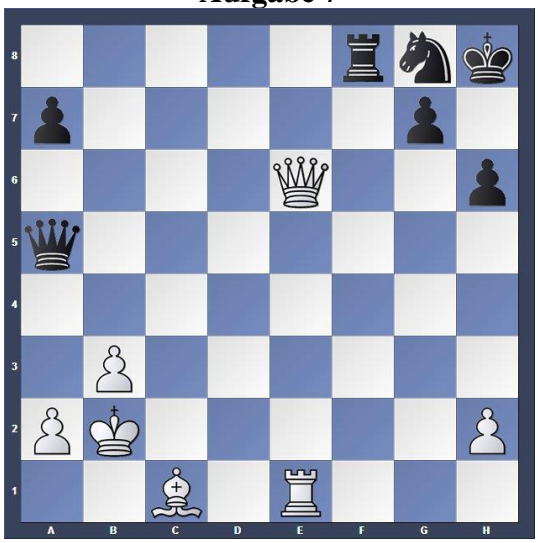

Schwarz am Zug gewinnt. **(4 Punkte)**

Aufgabe 8

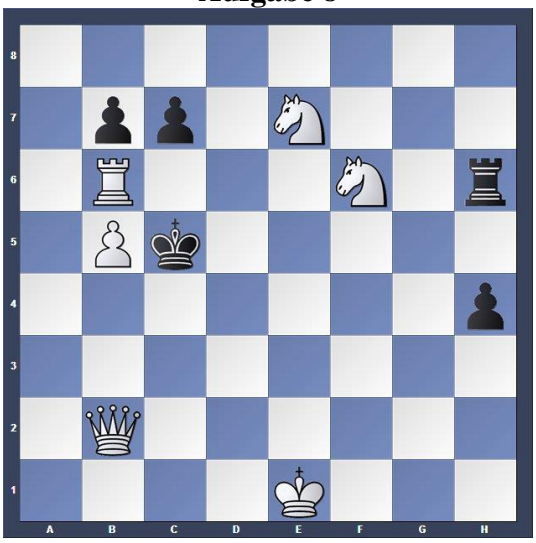

Weiß am Zug. Matt in 2 **(9 Punkte)**

Aufgabe 9

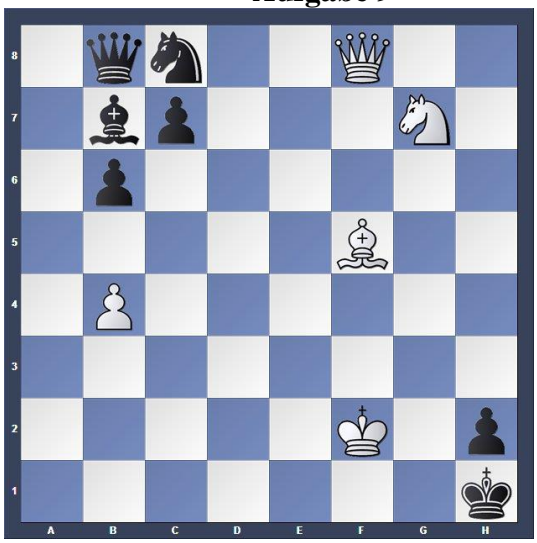

Weiß am Zug. Matt in 3 **(7 Punkte)**

Aufgabe 10

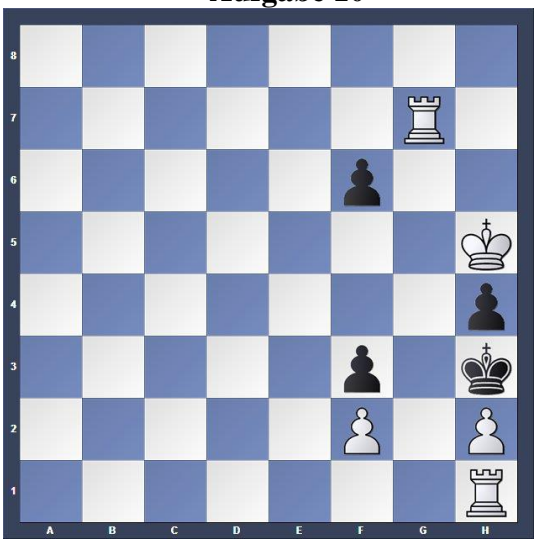

Weiß am Zug. Matt in 4 **(5 Punkte)**